Matemática - Nivelación de fracciones impropias y números mixtos

Nombre: _____ **Curso :**_____ **Fecha:** _____

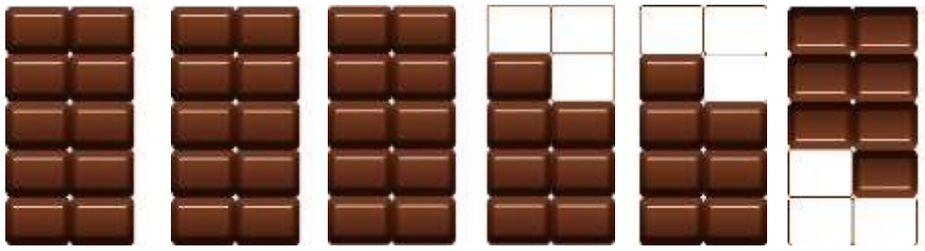

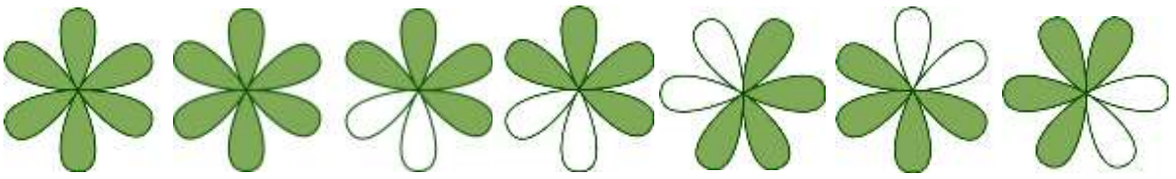

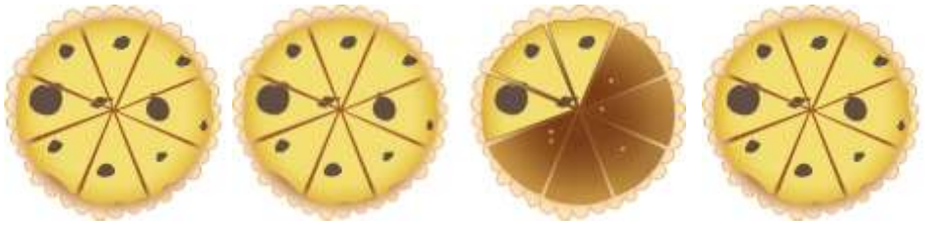

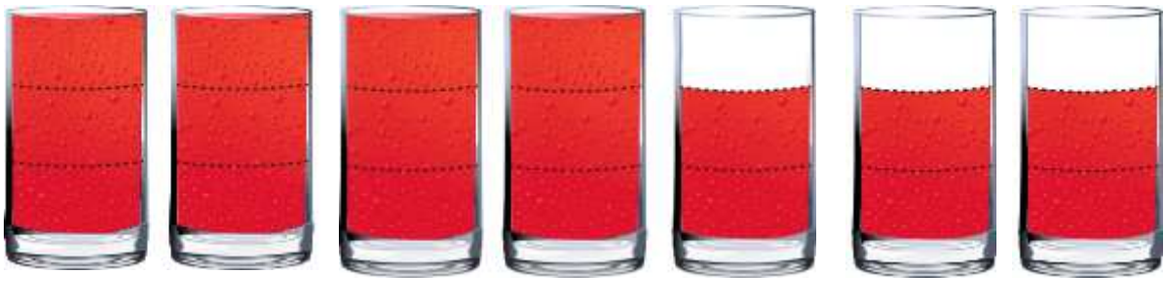

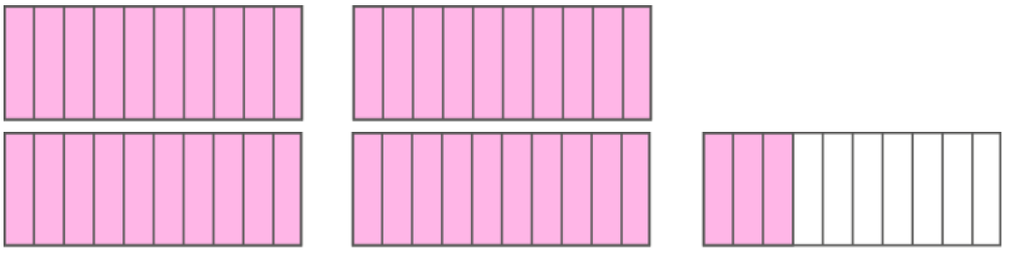

Escriba el número mixto representado en las siguientes imágenes.

Matemática - Nivelación de fracciones impropias y números mixtos

Nombre: _____ **Curso :**_____ **Fecha:** _____

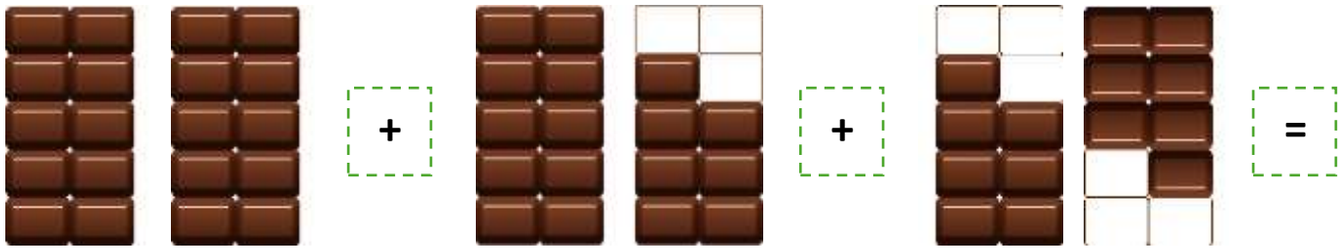

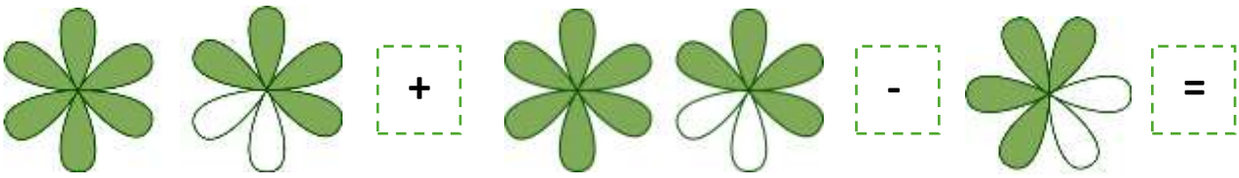

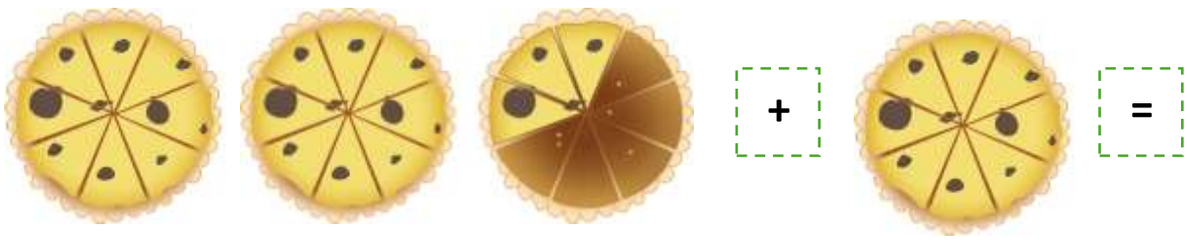

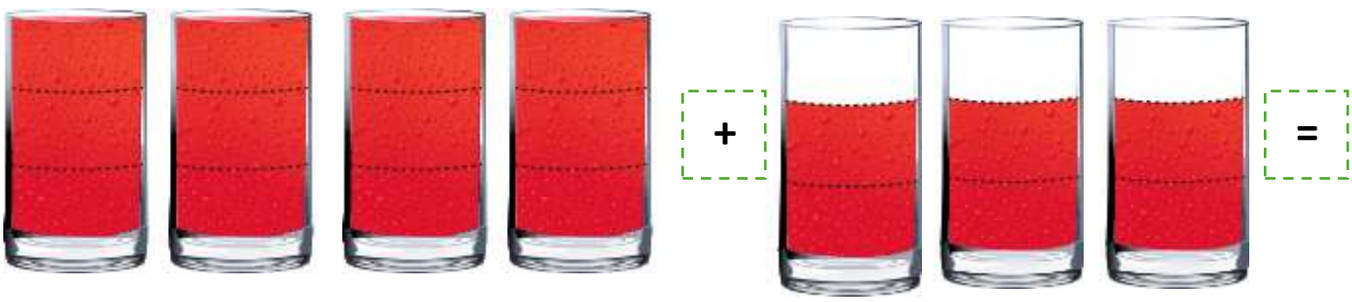

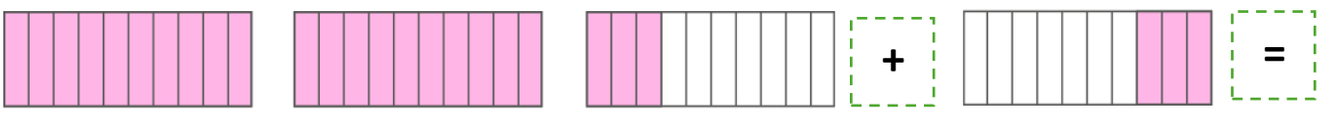

Resuelva las operaciones dadas.

Matemática - Nivelación de fracciones impropias y números mixtos

Nombre: _____ **Curso :**_____ **Fecha:** _____

Resuelve las siguientes situaciones de practica:

1.

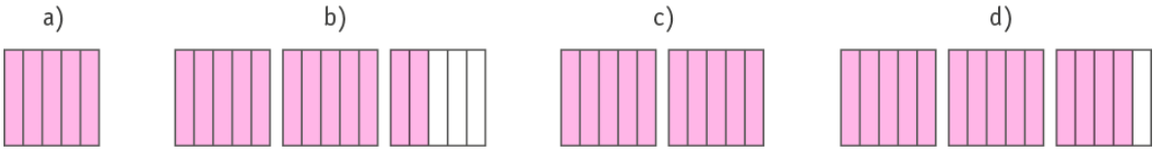

¿En cuál de estas figuras está representada la fracción $\frac{10}{5}$?

2.

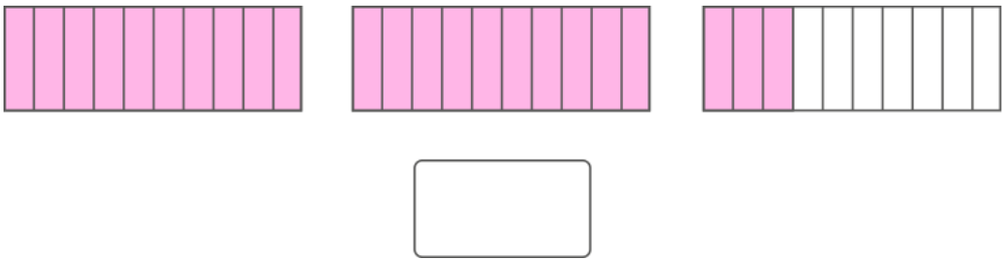

Escriba la fracción impropia representada con las siguientes imágenes.

3.

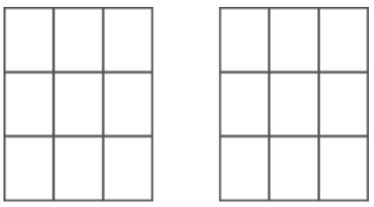

En la siguiente imagen represente la fracción $1\frac{5}{9}$

4.

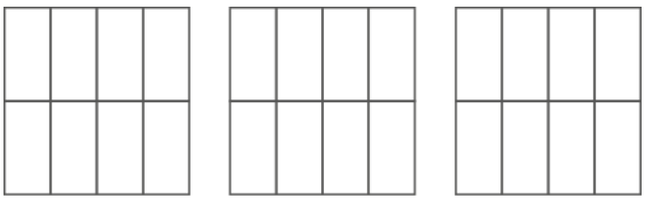

En la siguiente imagen represente la fracción $2\frac{3}{8}$

5.

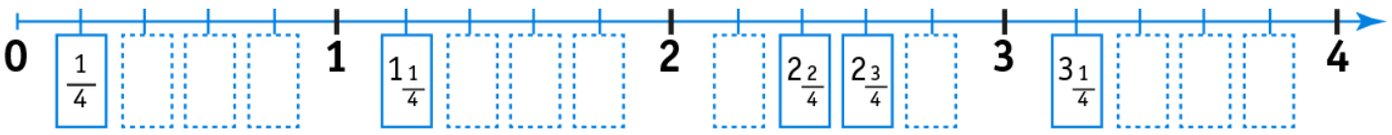

Complete la siguiente recta numérica escribiendo las fracciones o números mixtos que faltan: